ZADANIE 5

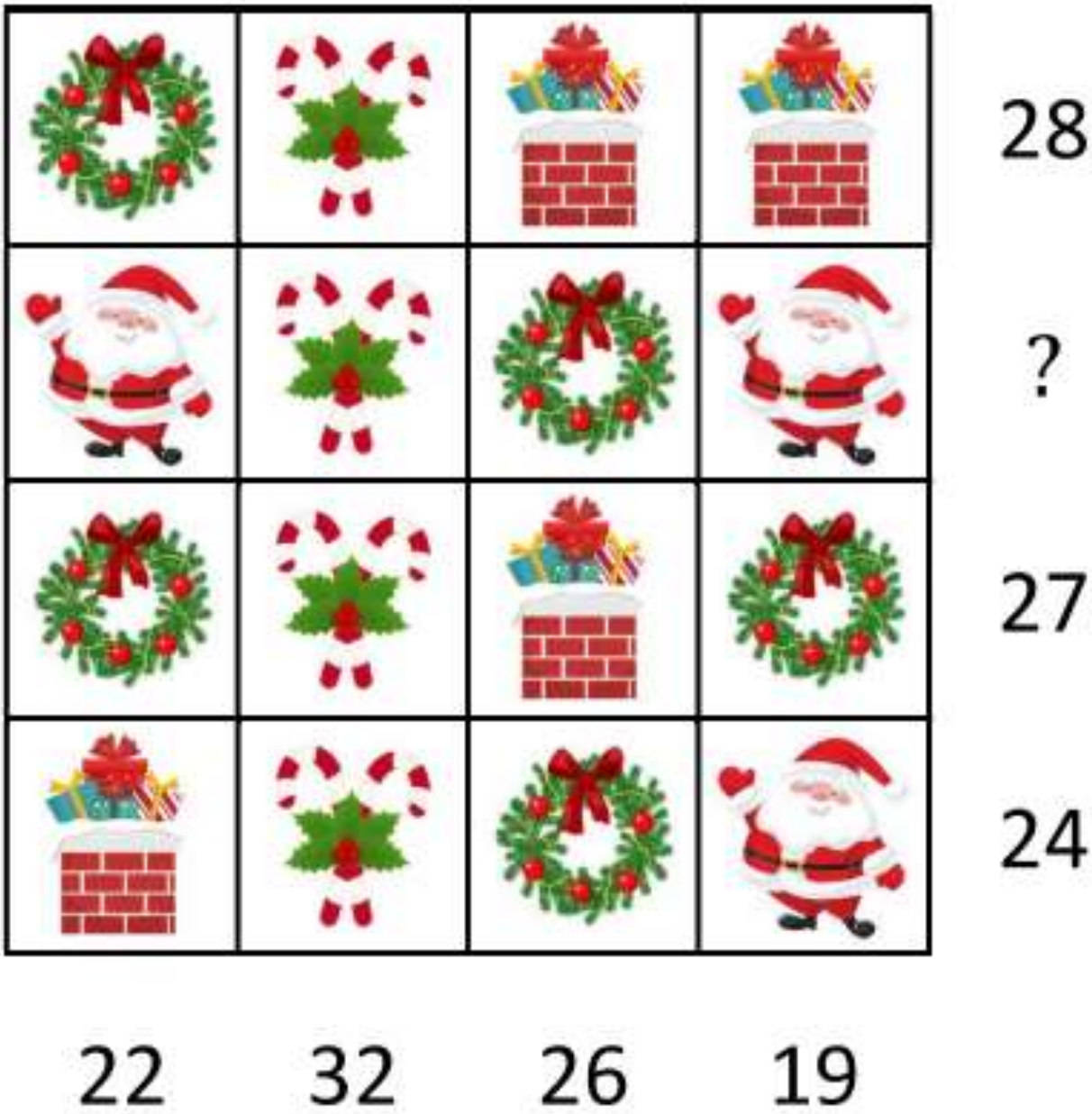

- piątek – 8.12.2023

Liczby na końcu wiersza i kolumny są sumą liczb ukrytych pod obrazkami. Pod identycznymi obrazkami ukryte są jednakowe liczby.

Jaka liczba kryje się pod każdym z obrazków?

Co trzeba wpisać zamiast znaku zapisania?